Unidad 3, Parte I: Métodos Clásicos para el Diseño de Controladores

Elaborado por: D. Sáez
Colaboradores: R. Zúñiga & S. Sippa

Estabilidad de Sistemas Realimentados en el Dominio del Tiempo

Estabilidad en el Dominio del Tiempo

Ejemplo: Control de un Cohete

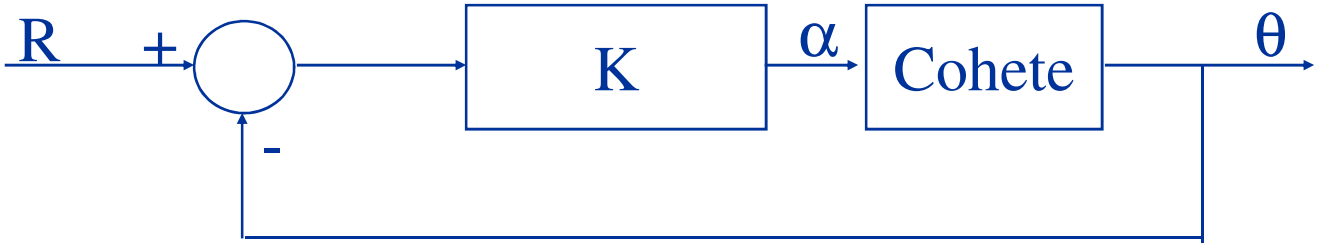

$$\frac{\theta(s)}{\alpha(s)} = \frac{1}{s(s+6)(s+0.13)}$$

$$\frac{\theta(s)}{R(s)} = \frac{K}{s(s+6)(s+0.13)+K}$$

Estabilidad en el Dominio del Tiempo

Ecuación característica: $s^3 + 0.73s^2 + 0.078s + K = 0$

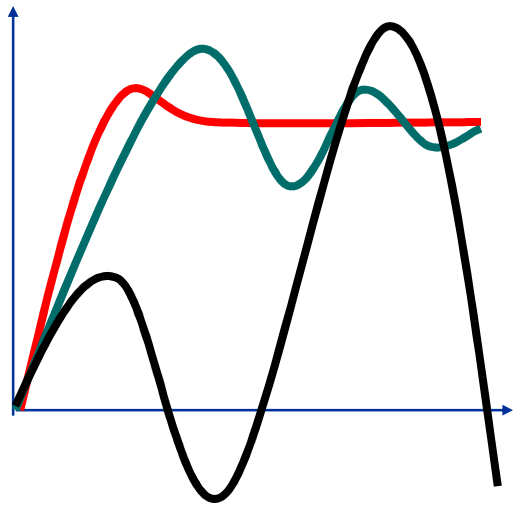

K=0.002 ⟶ $S_{1,2,3}$= -0.607; -0.04; -0.084

K=0.01 ⟶ $S_{1,2,3}$= -0.63; -0.05±0.116j

K=1 ⟶ $S_{1,2,3}$= -1.27; 0.275±0.84j

Estabilidad en el Dominio del Tiempo

Criterio de Routh-Hurwitz:

$$\text{Ec}: \; q(s) = a_n s^n + a_{n-1} s^{n-1} + \cdots + a_1 s + a_0 = 0$$

Interesa saber si hay raíces en el semiplano derecho.

Para que exista estabilidad se requiere:

- Coeficientes del polinomio q(s) sean todos del mismo signo.
- Coeficientes distintos de cero.

Estabilidad en el Dominio del Tiempo

Tabla de Routh – Hurwitz:

$$
\begin{array}{llll}
S^{n} & a_{n} & a_{n-2} & a_{n-4} \\
S^{n-1} & a_{n-1} & a_{n-3} & a_{n-5} \\
S^{n-2} & b_{n-1} & b_{n-3} & b_{n-5} \\
S^{n-3} & c_{n-1} & c_{n-3} & c_{n-5} \\
\vdots & & & \\
S^{0} & x & &
\end{array}
$$

$$b_{n-1} = \frac{-1}{a_{n-1}} \begin{vmatrix} a_{n} & a_{n-2} \\ a_{n-1} & a_{n-3} \end{vmatrix}$$

$$b_{n-3} = \frac{-1}{a_{n-1}} \begin{vmatrix} a_{n} & a_{n-4} \\ a_{n-1} & a_{n-5} \end{vmatrix}$$

$$c_{n-1} = \frac{-1}{b_{n-1}} \begin{vmatrix} a_{n-1} & a_{n-3} \\ b_{n-1} & b_{n-3} \end{vmatrix}$$

Estabilidad en el Dominio del Tiempo

Criterio de Routh – Hurwitz:

El número de raíces de q(s) con partes reales positivas es igual al número de cambios de signo de la primera columna de la tabla.

Estabilidad en el Dominio del Tiempo

$$\text{Ej:} \quad \text{Cohete} \rightarrow q(s) = s^3 + 0.73s^2 + 0.078s + K \qquad K > 0$$

S^3	1	0.078	0
S^2	0.73	K	0
S^1	$\dfrac{0.056 - K}{0.73}$	0	0
S^0	K		

El sistema es estable si $0.056 - K > 0 \Rightarrow K \leq 0.056$

Estabilidad en el Dominio del Tiempo

Caso particular: Ceros en la primera columna

$$q(s) = s^5 + 2s^4 + 2s^3 + 4s^2 + 11s + 10$$

S^5	1	2	11	0
S^4	2	4	10	0
S^3	ε	6	0	
S^2	c_1	10	0	
S^1	d_1	0		
S^0	10			

$\varepsilon \sim 0$

Hay dos cambios de signo, entonces existen 2 raíces con parte real positiva

$$c_1 = \frac{4\varepsilon - 12}{\varepsilon} = -\frac{12}{\varepsilon} < 0 \text{ porque } \varepsilon \sim 0^+$$

$$d_1 = \frac{6c_1 - 10\varepsilon}{c_1} \xrightarrow[\varepsilon \to 0]{} 6 > 0$$

Estabilidad en el Dominio del Tiempo

Problema: Determine el rango de valores de K para la estabilidad de un sistema de control con retroalimentación unitaria cuya función de transferencia de lazo abierto es:

$$G(s) = \frac{K}{s(s+1)(s+2)}$$

Analice para diferentes K.

Criterio de Routh – Hurwitz para Sistemas Discretos

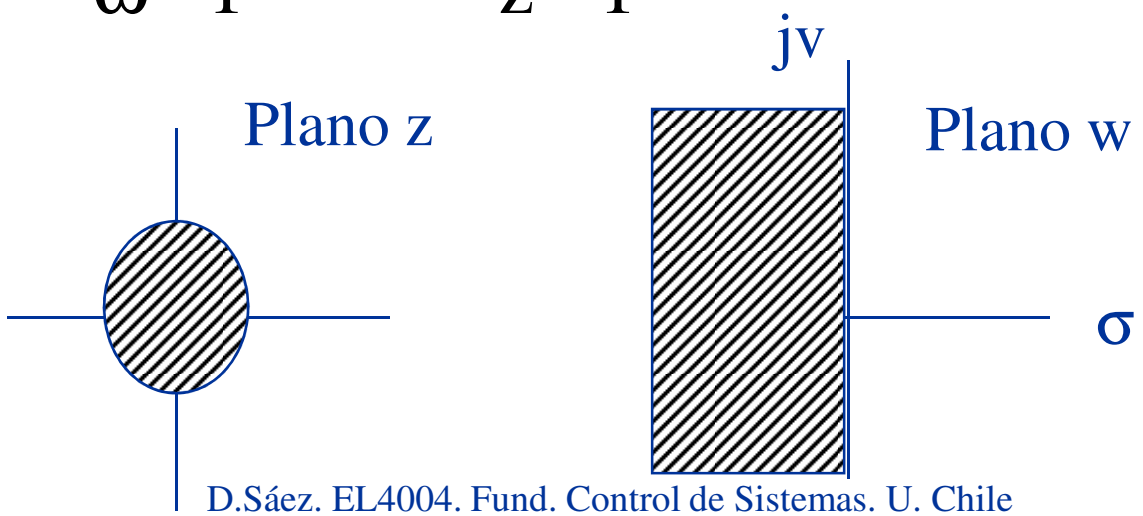

Se requiere de una transformación bilinear desde el plano Z al plano ω (no frecuencia!!!).

$$z = \frac{\omega+1}{\omega-1} \rightarrow \omega = \frac{z+1}{z-1}$$

Criterio de Routh – Hurwitz para Sistemas Discretos

$$\text{Si}: \quad \omega = \sigma + jv$$

Estabilidad para sistemas discretos :

$$\left|\frac{\omega+1}{\omega-1}\right| < 1$$

$$\left|\frac{\sigma+jv+1}{\sigma+jv-1}\right| < 1 \rightarrow \frac{\sqrt{(\sigma+1)^2+v^2}}{\sqrt{(\sigma-1)^2+v^2}} < 1$$

$$(\sigma+1)^2+v^2 < (\sigma-1)^2+v^2 \rightarrow \sigma < 0 \leftrightarrow |z| < 1$$

Criterio de Routh – Hurwitz para Sistemas Discretos

Nota: El plano ω es similar al plano S, pero no igual.

Sustituyendo en la ecuación característica $z = \dfrac{\omega+1}{\omega-1}$

$$P(z) = a_0 z^n + \cdots + a_{n-1} z + a_0 = 0$$

$$\rightarrow a_0 \left(\frac{\omega+1}{\omega-1} \right)^n + \cdots + a_{n-1} \left(\frac{\omega+1}{\omega-1} \right) + a_0 = 0$$

$$Q(\omega) = b_0 \omega^n + b_1 \omega^{n-1} + \cdots + b_n = 0$$

Entonces con este polinomio se puede aplicar

el criterio de R - H de manera similar que a sistemas continuos

MÉTODO DE JURY (Tiempo Discreto)

$$\Delta_n(z) = a_n \cdot z^n + a_{n-1} \cdot z^{n-1} + \cdots + a_1 \cdot z + a_0$$

1	a_0	a_1	a_2	$\cdots$	a_k	$\cdots$	a_{n-1}	a_n
2	a_n	a_{n-1}			$\cdots$		a_1	a_0
3	b_0	b_1	b_2	$\cdots$	b_k	$\cdots$	b_{n-1}	
4	b_{n-1}	b_{n-2}		$\cdots$	b_1		b_0	
5	c_0	c_1	c_2	$\cdots$	c_{n-2}			
$\vdots$								
$2n-3$	h_0	h_1	h_2					

$$b_k = \begin{vmatrix} a_0 & a_{n-k} \\ a_n & a_k \end{vmatrix} \qquad c_k = \begin{vmatrix} b_0 & b_{n-1-k} \\ b_{n-1} & b_k \end{vmatrix}$$

- El polinomio es estable si solo si:

(1) $\Delta_n(1) > 0$

(2) $\Delta_n(-1) > 0, \quad n \quad par$

$< 0, \quad n \quad impar$

(3) $|a_0| < a_n > 0$

(4) $|b_0| > |b_{n-1}|$

(5) $|c_0| > |c_{n-2}|$

$\vdots$

(n+1) $|h_0| > |h_2|$

Lugar Geométrico de las Raíces

Lugar Geométrico de las Raíces

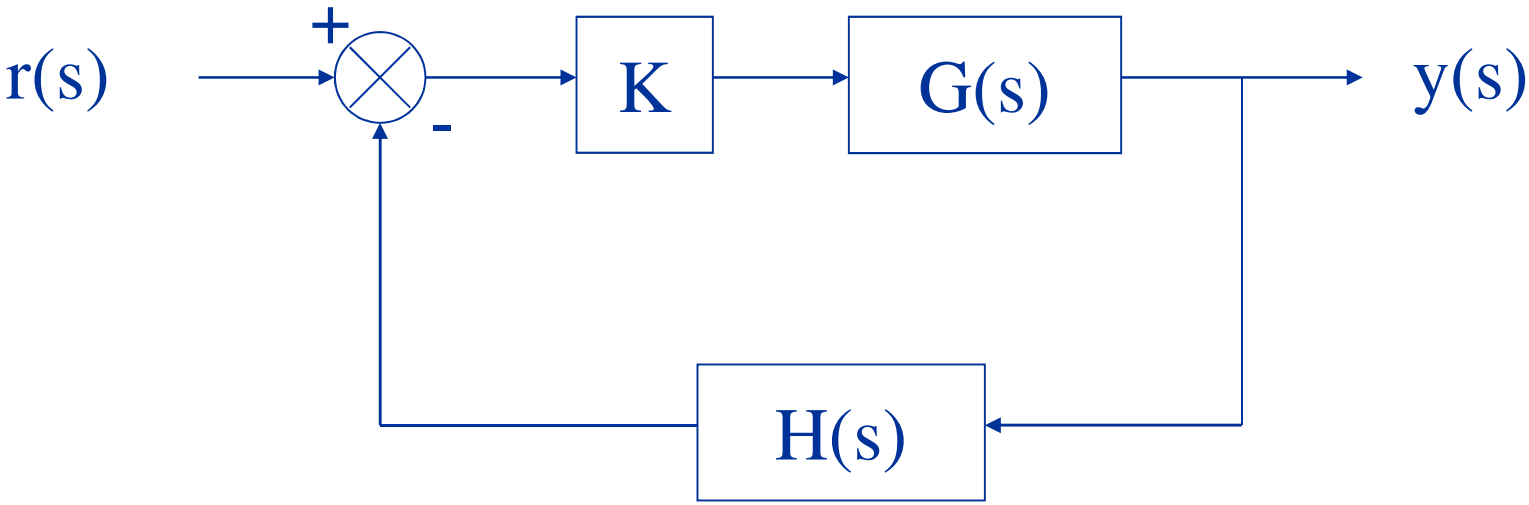

$$\frac{y(s)}{r(s)} = \frac{KG(s)}{1 + KG(s)H(s)}$$

Lugar Geométrico de las Raíces

- Ecuación característica:

$$1 + KG(s)H(s) = 0$$

o bien $$1 + K\frac{B(s)}{A(s)} = 0$$

A(s) $\longrightarrow$ polos en lazo abierto de G(s)H(s).

B(s) $\longrightarrow$ ceros en lazo abierto de G(s)H(s).

Lugar Geométrico de las Raíces

- Definición: Lugar geométrico de las raíces del plano s es donde se mueven los polos al variar K.

$$0 < K < \infty$$

- Si $\dfrac{B(s)}{A(s)} = P(s) \longrightarrow 1 + KP(s) = 0$

Lugar Geométrico de las Raíces

- Como s es una variable compleja, se puede escribir en notación polar.

$$P(s) = |P(s)| \angle P(s)$$

- Entonces la ecuación característica queda:

$$1 + |KP(s)| \angle KP(s) = 0$$

Lugar Geométrico de las Raíces

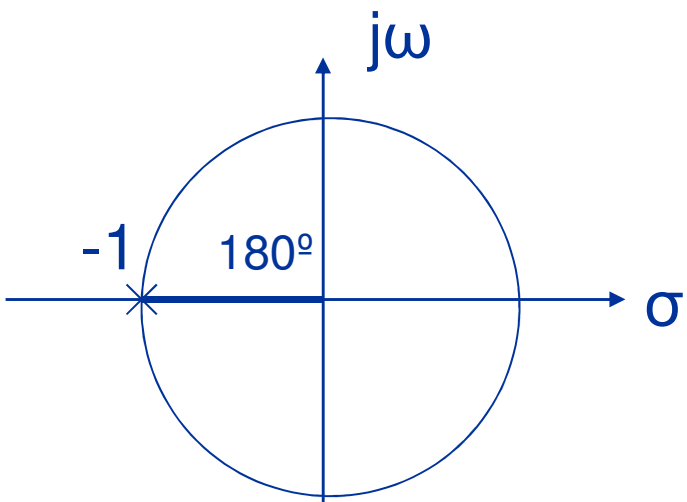

- De forma equivalente:

$$|KP(s)|\ \angle KP(s) = -1$$

$$\Rightarrow |KP(s)| = 1 \qquad y \qquad \angle KP(s) = \pm 180^{o}$$

Lugar Geométrico de las Raíces

- Ejemplo:

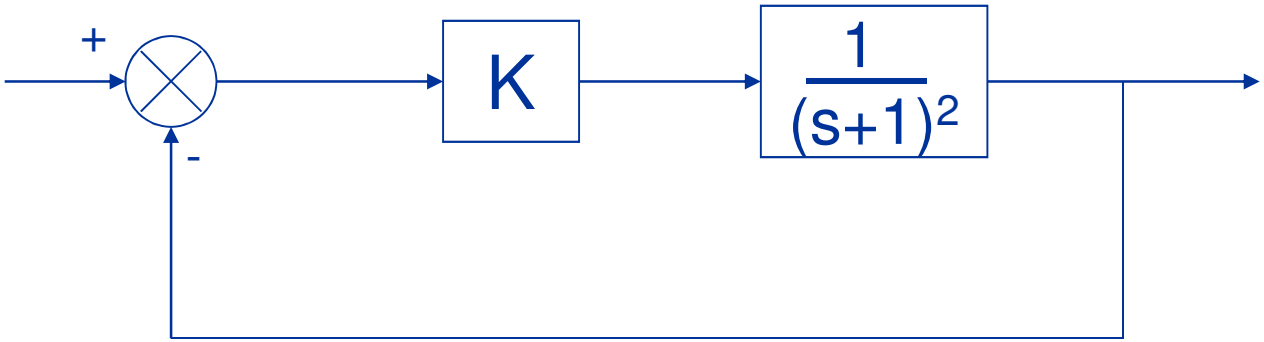

  – Ecuación característica: $$1+\frac{K}{(s+1)^2}=0$$

Polos: $s=-1\pm\sqrt{K}\,j$

Lugar Geométrico de las Raíces

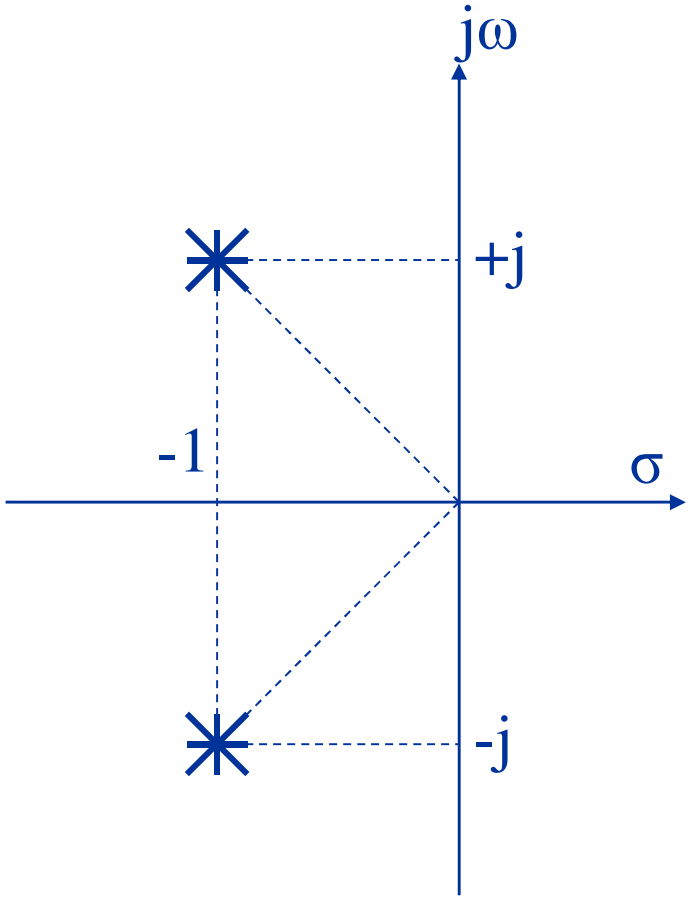

Si se desea $\xi = 0.7$, calcular K.

El polo s* debe cumplir:

$$\left| \frac{K}{\left(s^* + 1\right)^2} \right| = 1$$

$\Rightarrow K = 1$

Procedimiento para graficar el LGR

- Sistema general: $1 + KG(s) = 0$

- Ecuación característica:

$$1 + K\frac{\prod_{i=1}^{n}(s+z_i)}{\prod_{j=1}^{m}(s+p_j)} = 0$$

1) $K = 0$; raíces = polos de la planta.

2) $K = \infty$; raíces = ceros de la planta.

Procedimiento para graficar el LGR

3) El LGR existe en el eje real siempre que a la derecha del mismo el número de polos y ceros sea impar.

4) Como los LGR (trazos) se inician en los polos y terminan en los ceros, el número de LGR es igual al Max{#p,#z}.

5) Los LGR son simétricos con respecto al eje real (raíces complejas conjugadas).

Procedimiento para graficar el LGR

6) Si #ceros < #polos y #polos - #ceros = N, entonces N polos del LGR deben terminar en ceros en el infinito.

Estas raíces se dirigen a infinito aproximándose a lo largo de asíntotas a medida que $K \rightarrow \infty$.

Punto de partida de las asíntotas $= \dfrac{\sum p_i - \sum z_j}{\# p - \# z}$

Procedimiento para graficar el LGR

Ángulo de las asíntotas con respecto al eje real:

$$\theta = \frac{(2\lambda + 1)\cdot 180^{o}}{\#p - \#z} \qquad \lambda = 0,1,2 \ldots .\#p - \#z-1$$

7) El punto en el cual el LGR cruza el eje imaginario se calcula usando el criterio de Routh-Hurwitz.

Procedimiento para graficar el LGR

8) El punto de salida de los polos del LGR del eje real se calcula como:

$$\frac{dK}{ds} = \frac{d}{ds}\left(-\frac{1}{G(s)}\right) = 0$$

Las soluciones de esta ecuación que pertenecen al LGR del eje real son los puntos de salida y/o llegada al eje real.

$$\text{Si } 1 + KG(s) = 0 \rightarrow K = -\frac{1}{G(s)}$$

Procedimiento para graficar el LGR

9) El ángulo de salida de un polo o el ángulo de llegada de un cero en el LGR pueden determinarse por el criterio del ángulo de fase.

$$\pm 180^{\circ}\left(2\lambda+1\right) \qquad \angle KG(s) = \pm 180^{\circ}$$

$$\angle z - \angle p = 180^{\circ}$$

Ejemplo

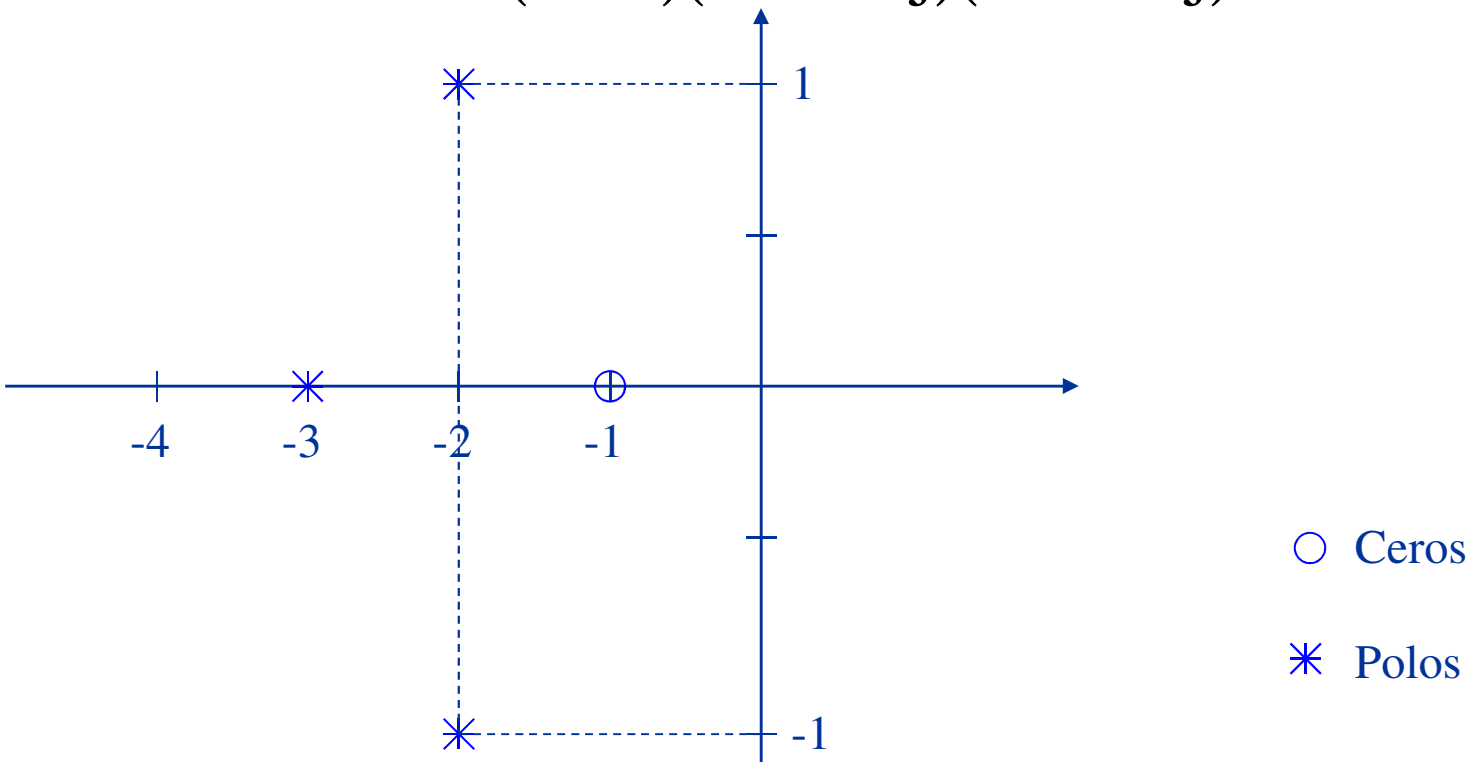

- Sea

$$G(s) = \frac{(s+1)}{(s+3)(s+2-j)(s+2+j)}$$

Ejemplo

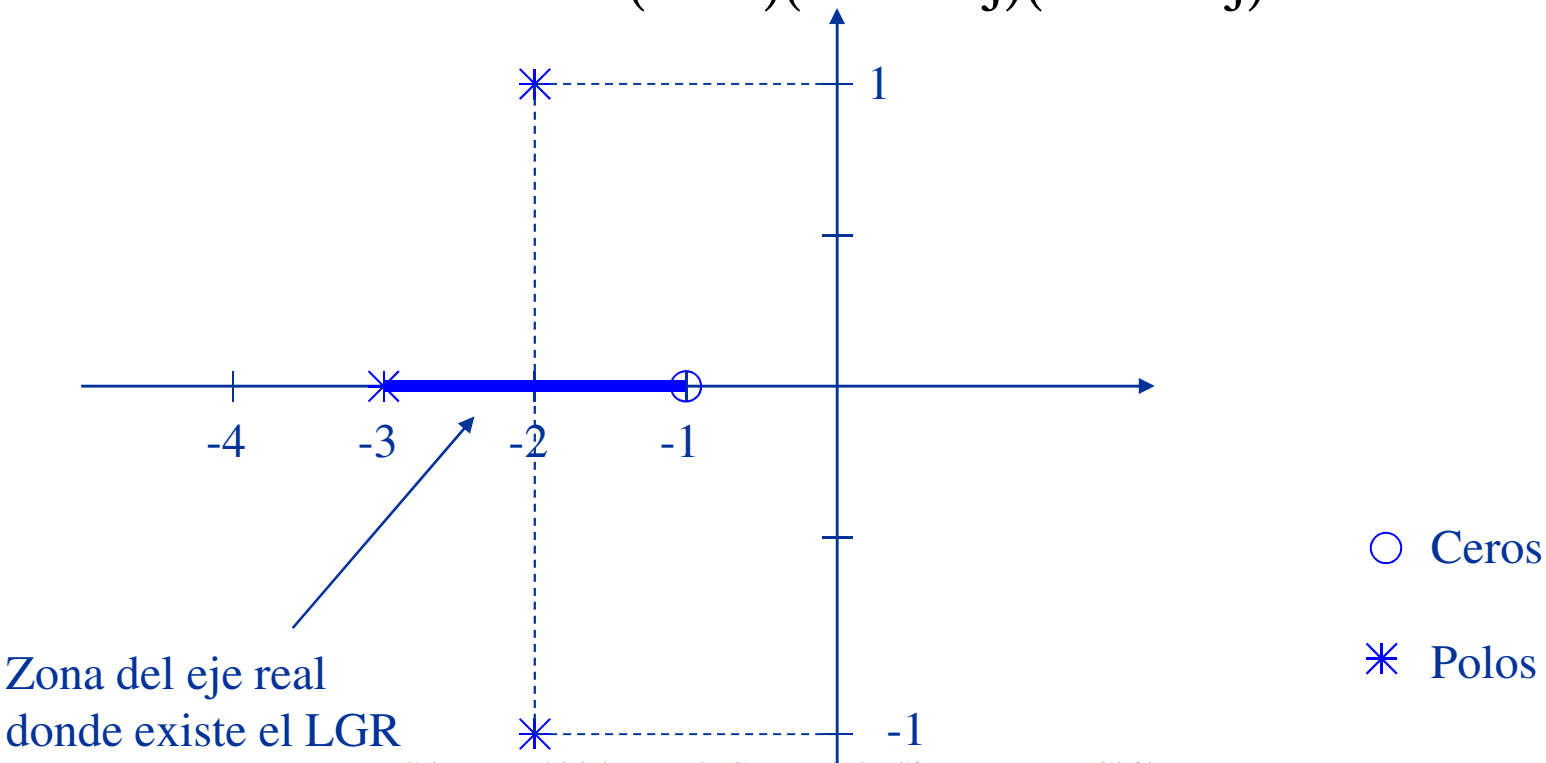

$$G(s) = \frac{(s+1)}{(s+3)(s+2-j)(s+2+j)}$$

Ejemplo

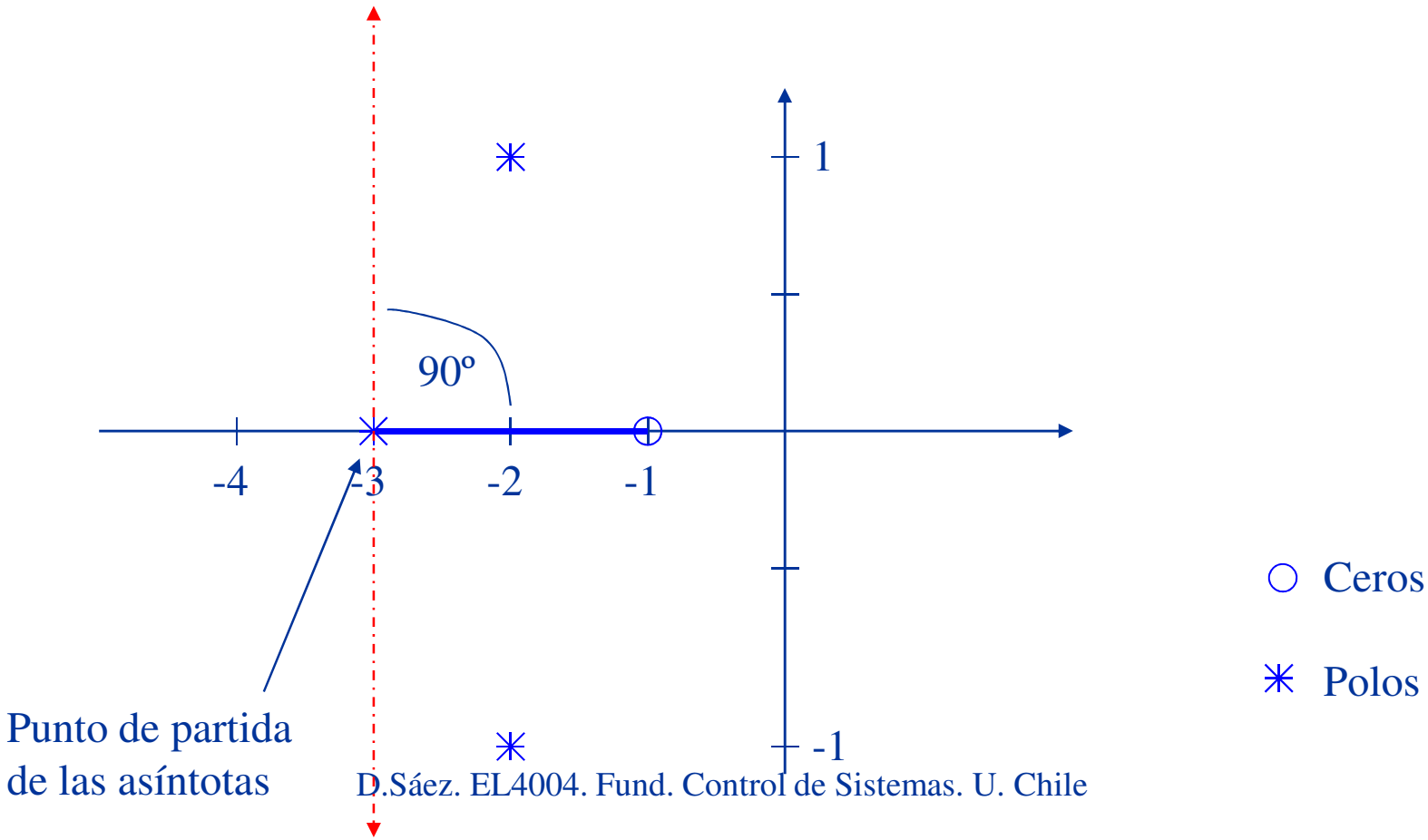

$$G(s) = \frac{(s+1)}{(s+3)(s+2-j)(s+2+j)}$$

Ejemplo

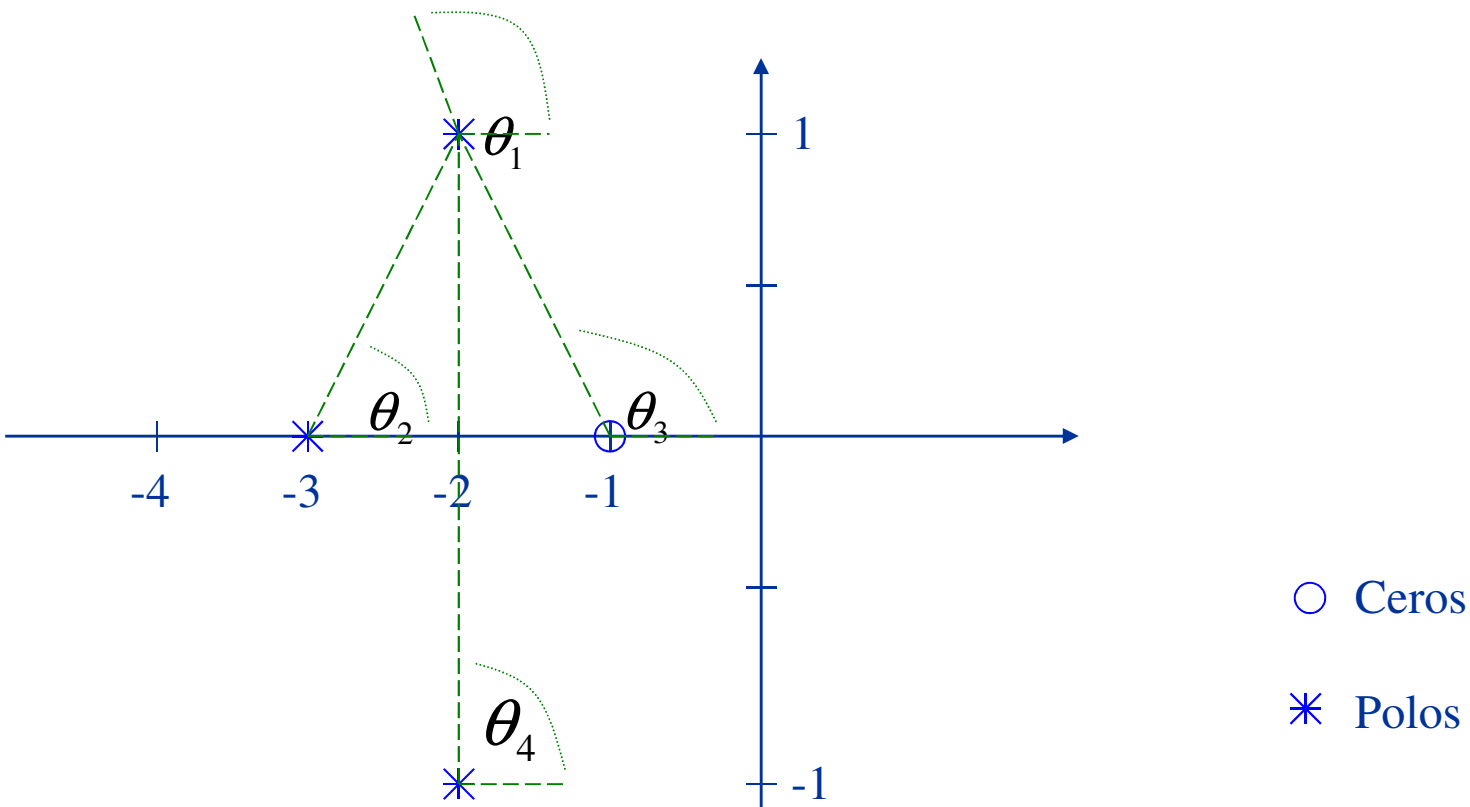

$$\theta_3 - \theta_1 - \theta_2 - \theta_4 = 180^o$$

$$135^o - \theta_1 - 45^o - 90^o = 180^o \Rightarrow \theta_1 = -180^o$$

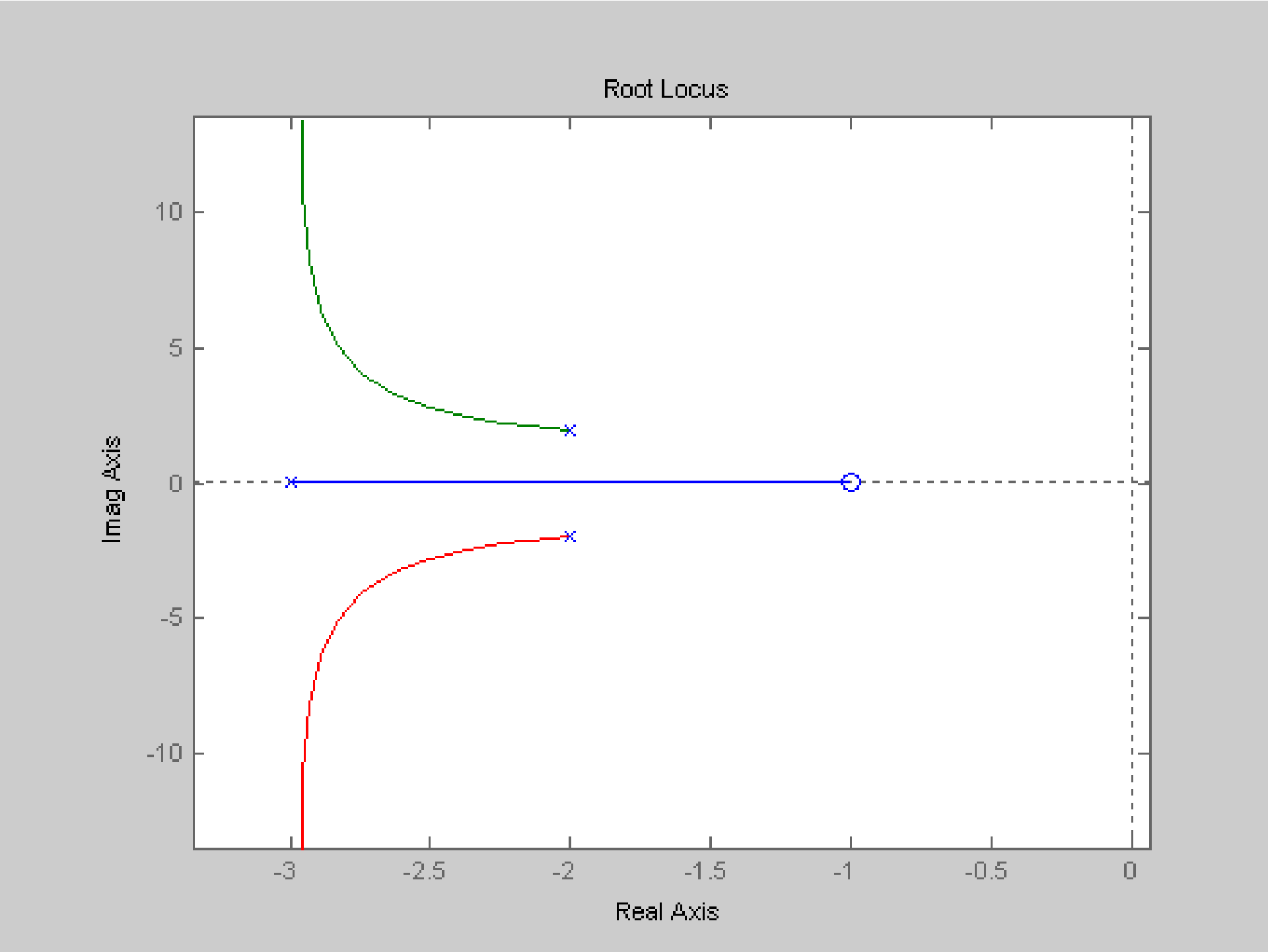
Root Locus
Imag Axis
Real Axis
10
5
0
-5
-10
-3
-2.5
-2
-1.5
-1
-0.5
0

LGR para Sistemas Discretos

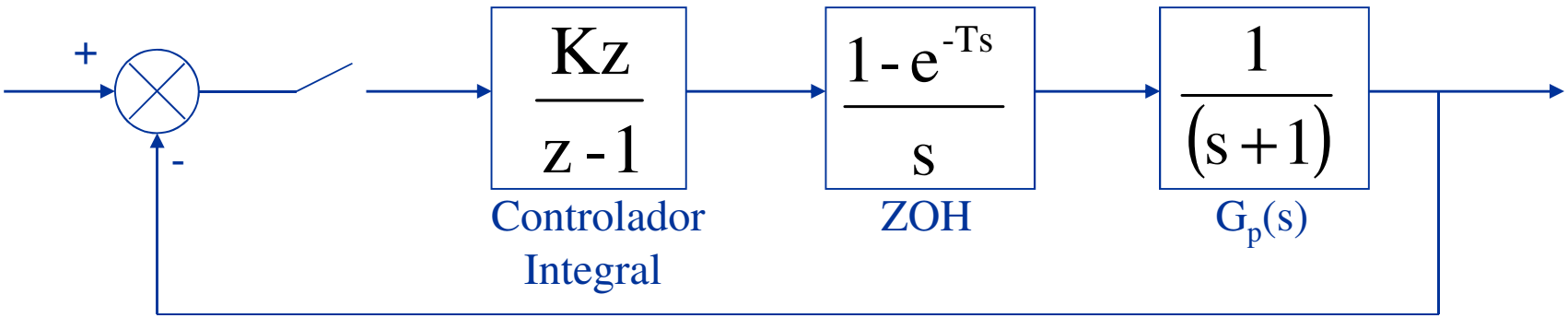

$$Z(G_n(s)G_p(s)) = Z\left(\left(\frac{1-e^{-Ts}}{s}\right)\left(\frac{1}{s+1}\right)\right) = (1-z^{-1})Z\left(\frac{1}{s}\left(\frac{1}{s+1}\right)\right)$$

$$= \frac{z-1}{z}Z\left(\frac{1}{s}-\frac{1}{s+1}\right) = \frac{z-1}{z}\left(\frac{z}{z-1}-\frac{z}{z-e^{-T}}\right)$$

$$= \frac{1-e^{-T}}{z-e^{-T}}$$

LGR para Sistemas Discretos

Si G(z) representa el lazo abierto, entonces:

$$G(z) = G_D(z) Z\left(G_n(s) G_p(s)\right) = \frac{Kz}{z-1} \frac{1-e^{-T}}{z-e^{-T}}$$

Si T=1

$$G(z) = \frac{0.6321Kz}{(z-1)(z-0.3679)}$$

LGR para Sistemas Discretos

- Punto de partida del eje real

$$1 + KG(z) = 0$$

$$1 + \frac{K0.6321z}{(z-1)(z-0.3679)} = 0$$

$$K = \frac{-z^2 + 1.36z + 0.36}{0.623z}$$

$$\frac{dK}{dz} = \frac{-z^2 + 0.36}{0.623z^2} = 0 \qquad \Rightarrow z = \pm 0.6$$

LGR para Sistemas Discretos

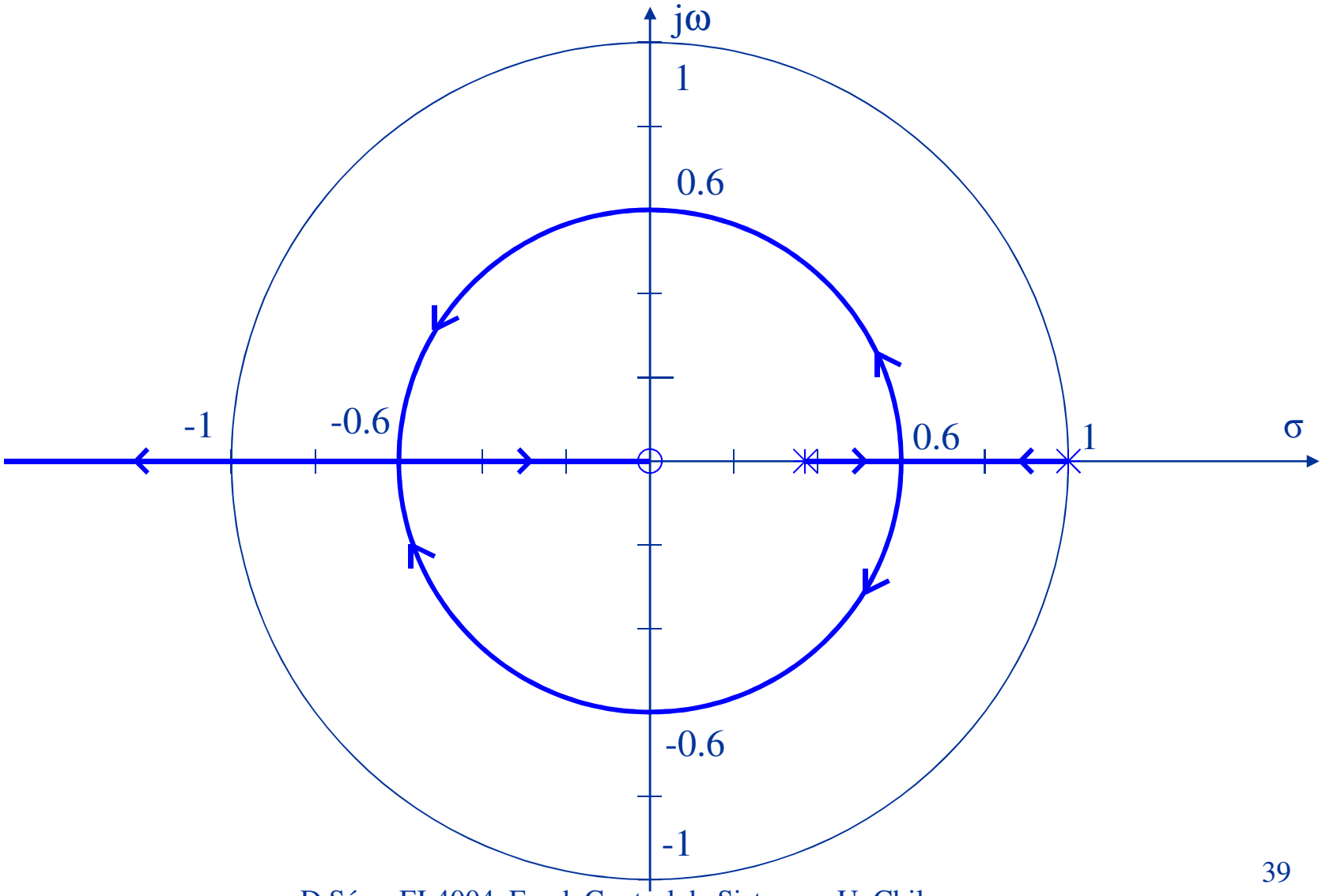

- Corte en el eje imaginario (Para LGR discreto y no para estabilidad)

$$1+\frac{K0.6321z}{(z-1)(z-0.3679)}=0$$

$$z^2-1.36z+0.36+0.63Kz=0$$

Si $z = j\omega$ $\quad (j\omega)^2-1.36j\omega+0.36+0.63Kj\omega=0$

$$\omega^2+0.36=0 \qquad \Rightarrow \omega=\pm 0.6j$$

LGR para Sistemas Discretos

Diseño de Controladores con LGR

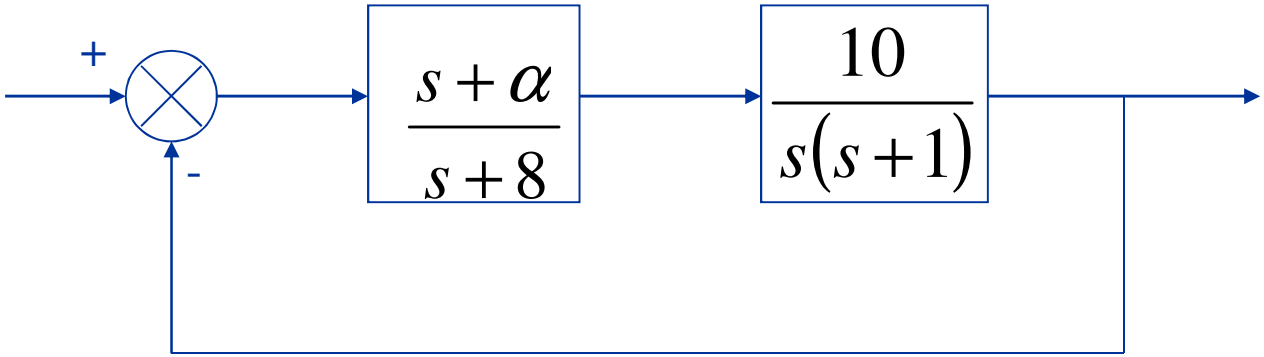

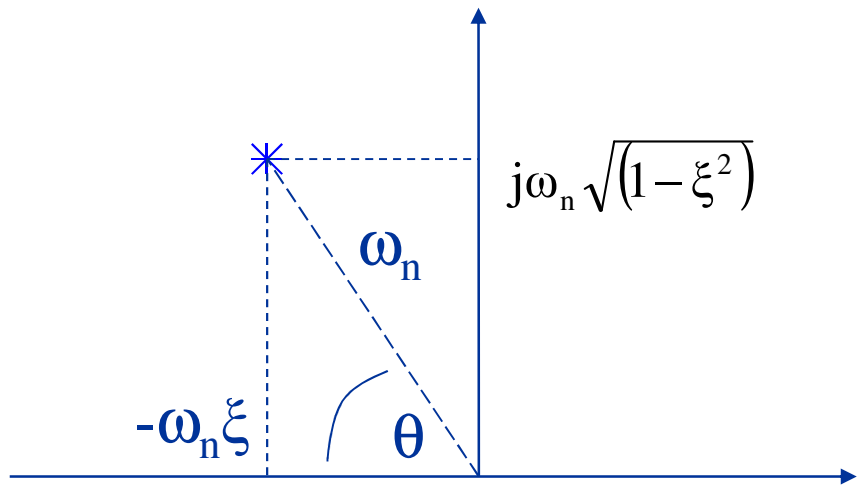

- Ejemplo: Determine el valor de α tal que la relación de amortiguamiento ξ de los polos dominantes en lazo cerrado sea 0.5.

$$\frac{y(s)}{r(s)} = \frac{10(s+\alpha)}{s(s+1)(s+8)+10(s+\alpha)}$$

- Ecuación característica:

$$s(s+1)(s+8)+10(s+\alpha)=0$$

$$s^3+9s^2+18s+10\alpha=0$$

$$1+\frac{10\alpha}{s(s^2+9s+18)}=0$$

- Si K = 10α $\Rightarrow$ $\boxed{1+\frac{K}{s(s^2+9s+18)}=0}$

- Polos: s=0, s=-3, s=-6.

- El LGR sobre el eje real existe entre (-∞,-6) y entre (-3,0).

- Como no tenemos ceros, habrán tres asíntotas. #p - #z = 3.

- Punto de partida de las asíntotas:

$$\frac{\sum p - \sum z}{\# p - \# z} = \frac{-6-3}{3-0} = -3$$

- Ángulo de las asíntotas:
  - $\lambda=0 \Rightarrow 60^{\circ}$
  - $\lambda=1 \Rightarrow 180^{\circ}$
  - $\lambda=2 \Rightarrow 300^{\circ}$

$$\frac{180^{\circ}(2\lambda+1)}{\#p-\#z}$$

- Cruce con el eje imaginario (K crítico). Aplicando Routh-Hurwitz.

– s^3	1	18
– s^2	9	K
– s^1	$\frac{162-K}{9}$	0
– s^0	K	

- $K<162$
- $K>0$

$\Rightarrow$K crítico = 162

- Punto de salida del eje real.

$$\frac{d}{ds}\left(-\frac{1}{G(s)}\right)=0$$

$$\frac{d}{ds}\left(-\left(s^3+9s^2+18s\right)\right)=0$$
$$\Rightarrow -3s^2-18s-18=0$$
$$\Leftrightarrow s^2+6s+6=0$$

$\Rightarrow$ s = -4.73 (no hay LGR)

s = -1.27 (punto de salida)

- Si ξ=0.5, entonces $\theta=\cos^{-1}(\xi) = 60^o$
- Polos dominantes = -1 ± 1.72j
- Aplicando condición de magnitud

$$\left|KG(s)\right| = 1$$

$$\left|\frac{K}{s^3+9s^2+18s}\right|_{s=-1\pm1.72j} = 1 \Rightarrow K = 28 \Rightarrow \alpha = 2.8$$

Diseño de Controladores utilizando Lugar Geométrico de las Raíces

Diseño de Controladores con LGR

- Se realiza a partir de la especificación de ξ y ω_n para un par de polos dominantes.

- En primer lugar se debe entender el efecto de añadir polos y ceros en la función de transferencia de lazo abierto.

Diseño de Controladores con LGR

- Efecto de la adición de polos

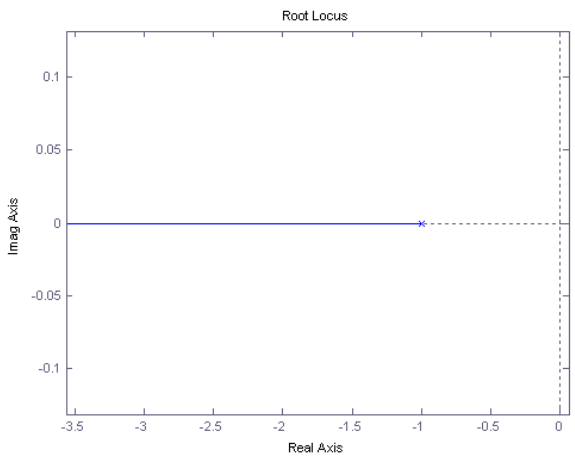

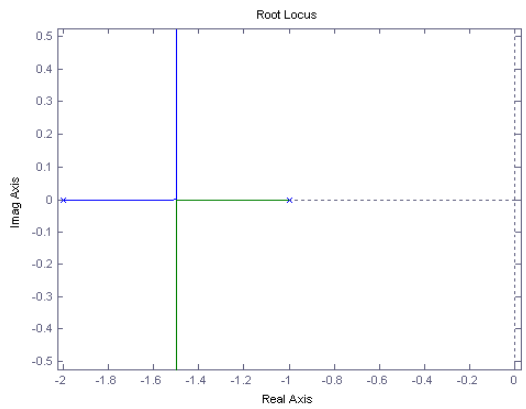

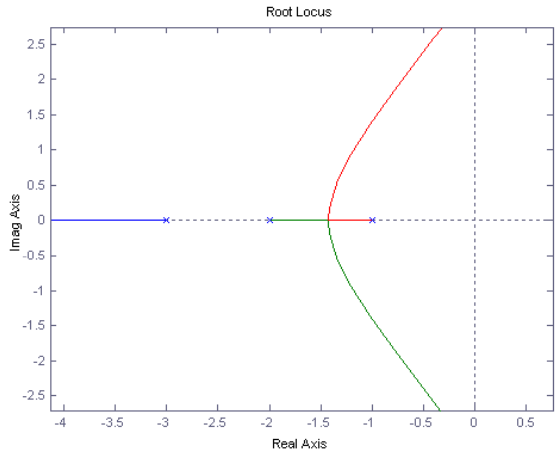

- El LGR se mueve a la derecha, disminuyendo la estabilidad relativa y aumentando el tiempo de estabilización.

Diseño de Controladores con LGR

- Efecto de la adición de ceros

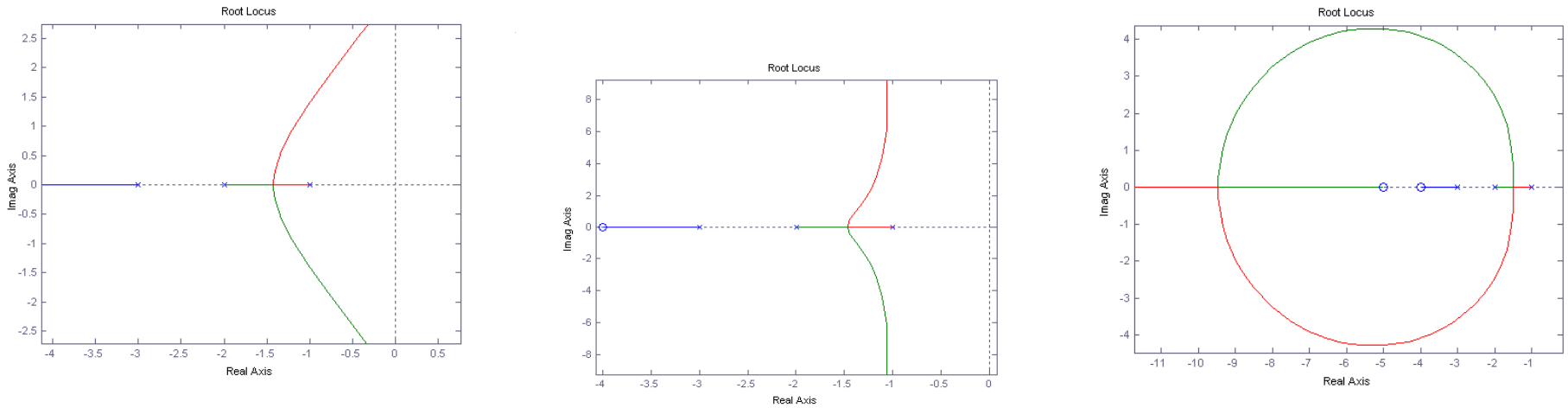

- El LGR se mueve a la izquierda, el sistema se vuelve más estable y disminuye el tiempo de estabilización.

Diseño de un Controladores de Adelanto utilizando LGR

1) Trace el LGR del sistema no compensado, ubicando los polos dominantes deseados del sistema.

2) Determine el ángulo deseado del sistema compensado en base a las especificaciones del problema. A continuación determine el ángulo ϕ necesario para que el sistema no compensado cumpla con las especificaciones de diseño.

Diseño de un controlador de adelanto utilizando LGR

3) Fijando entonces el compensador de adelanto como

$$G_C(s) = K_C \alpha \frac{Ts+1}{\alpha Ts+1}$$

4) Luego, corresponde fijar la posición del polo y del cero del controlador. Para esto, se fija una línea que parta desde el origen hasta el punto P, el cual corresponde a la posición del polo deseado, y desde éste se traza una línea horizontal en sentido negativo.

Diseño de un controlador de adelanto utilizando LGR

5)

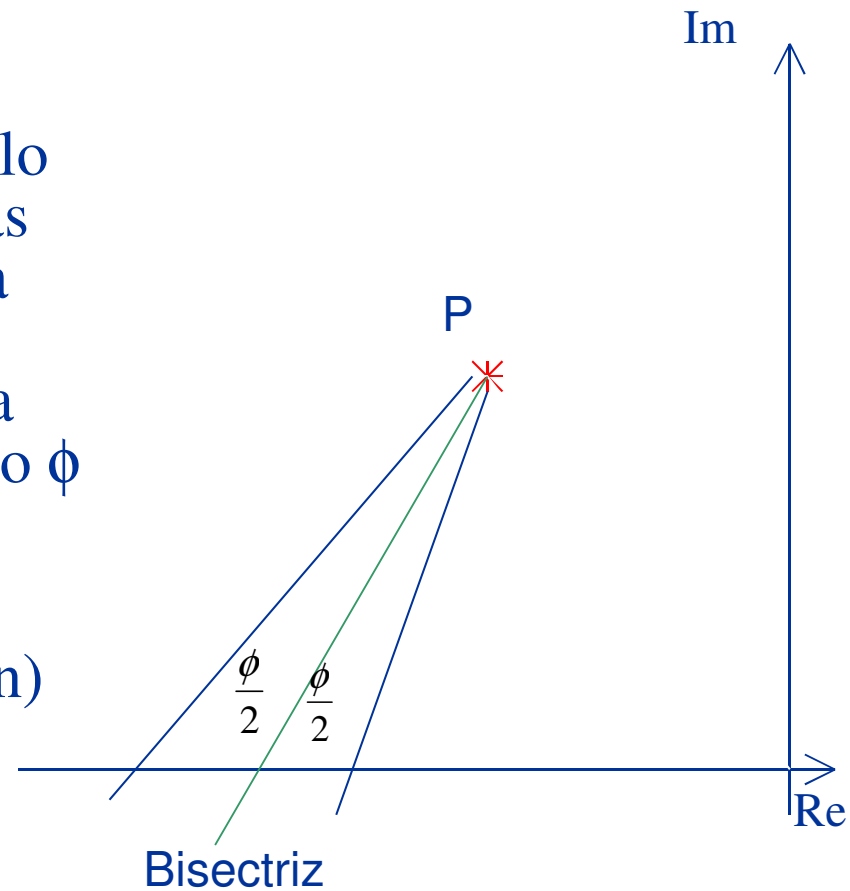

Se dibuja la bisectriz del ángulo formado por las líneas trazadas anteriormente. De modo que a cada lado de la bisectriz se agrega un ángulo cuya medida será igual a la mitad del ángulo ϕ calculado antes.

(Existen otras soluciones también)

Diseño de un controlador de adelanto utilizando LGR

6)

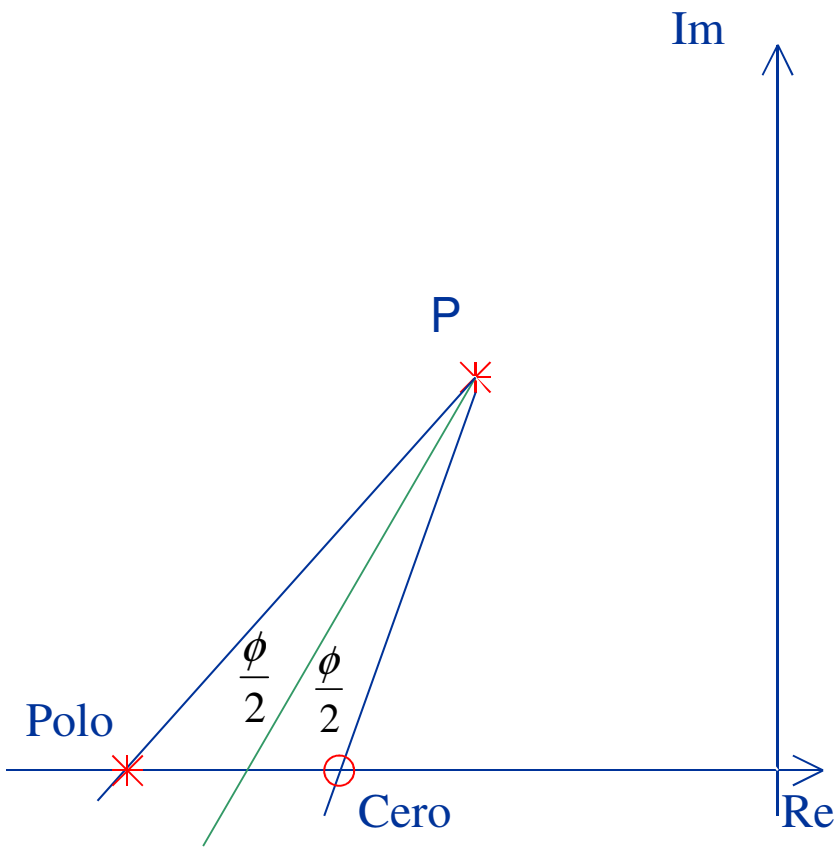

Luego, los puntos del eje real que se intersectan con las líneas de los ángulos corresponderán a la posición de polo y del cero del controlador de adelanto. Con esto se hará cumplir la condición de ángulo del LGR.

Diseño de Controlador de Adelanto utilizando LGR

7) Entonces el valor del polo permitirá calcular T, mientras que con el cero y T se podrá calcular α.

8) Finalmente, para calcular el valor de *K* en la red de adelanto, se usará la condición de magnitud del LGR, donde que el módulo del sistema controlado deberá ser igual a 1.

$$\left| K\alpha \frac{1+Ts}{\alpha Ts+1} \right| \left| G(s) \right|_P = 1$$

Diseño de Controladores de Adelanto utilizando LGR

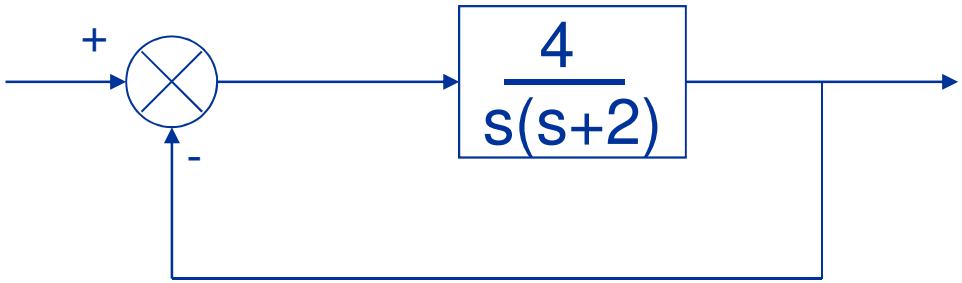

- Ejemplo:

Ecuación de lazo cerrado del sistema no controlado:

$$\frac{y(s)}{r(s)} = \frac{4}{s^2 + 2s + 4}$$

Polos del sistema no controlado: $s_{1,2} = -1 \pm j\sqrt{3}$

Diseño de Controladores de Adelanto utilizando LGR

Para este sistema, $\xi = 0.5$, $\omega_n = 2$.

Mientras que la constante de error estático $K_v = 2$.

Se desea diseñar un controlador de modo que los polos del lazo cerrado conserven su razón de amortiguamiento ($\xi = 0.5$) y tengan una velocidad angular $\omega_n = 4$.

Diseño de Controladores de Adelanto utilizando LGR

Los polos deseados del sistema controlado son:

$$s_{1,2} = -2 \pm j2\sqrt{3}$$

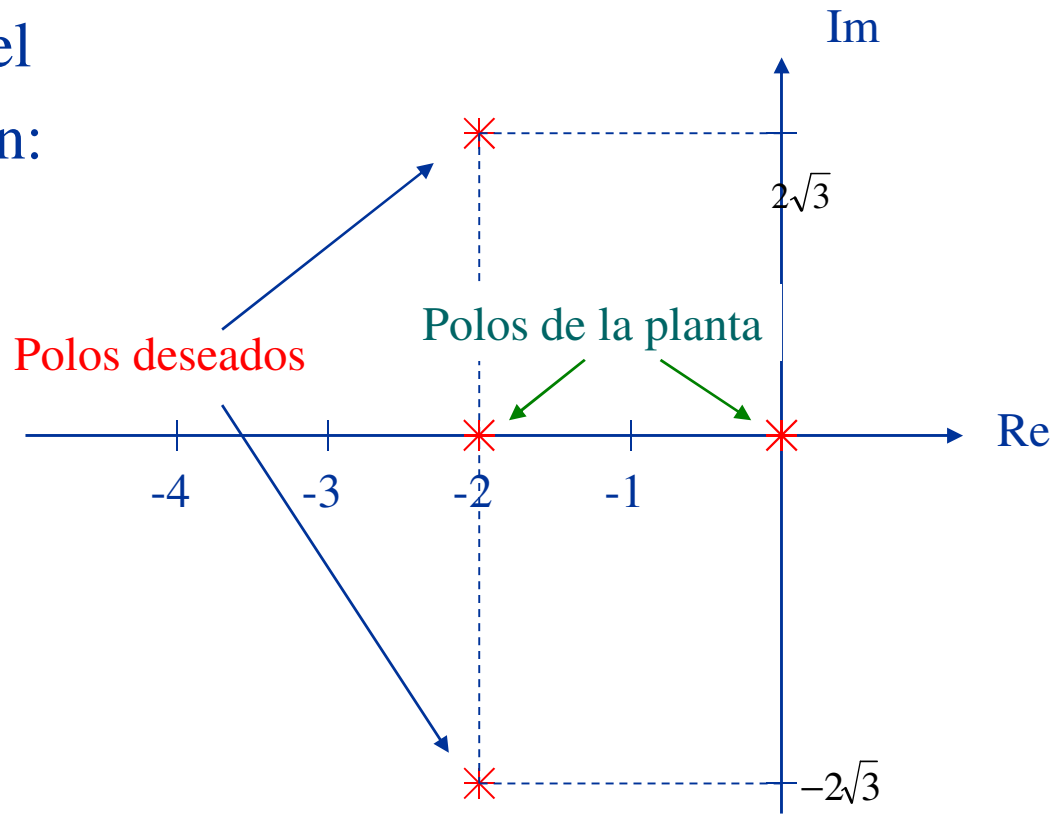

Entonces, primero se debe calcular el ángulo de la planta en el polo del lazo cerrado.

Diseño de Controladores de Adelanto utilizando LGR

$$\angle G(s)\Big|_{s=-2+j2\sqrt{3}} = \angle \frac{4}{s(s+2)}\Bigg|_{s=-2+j2\sqrt{3}} = -210^{\circ}$$

Por lo tanto, el ángulo ϕ que el controlador de adelanto debe aportar será -180º + 210º = 30º.

A continuación, se deben ubicar el cero y el polo del controlador usando el ángulo $\phi/2$.

Diseño de Controladores de Adelanto utilizando LGR

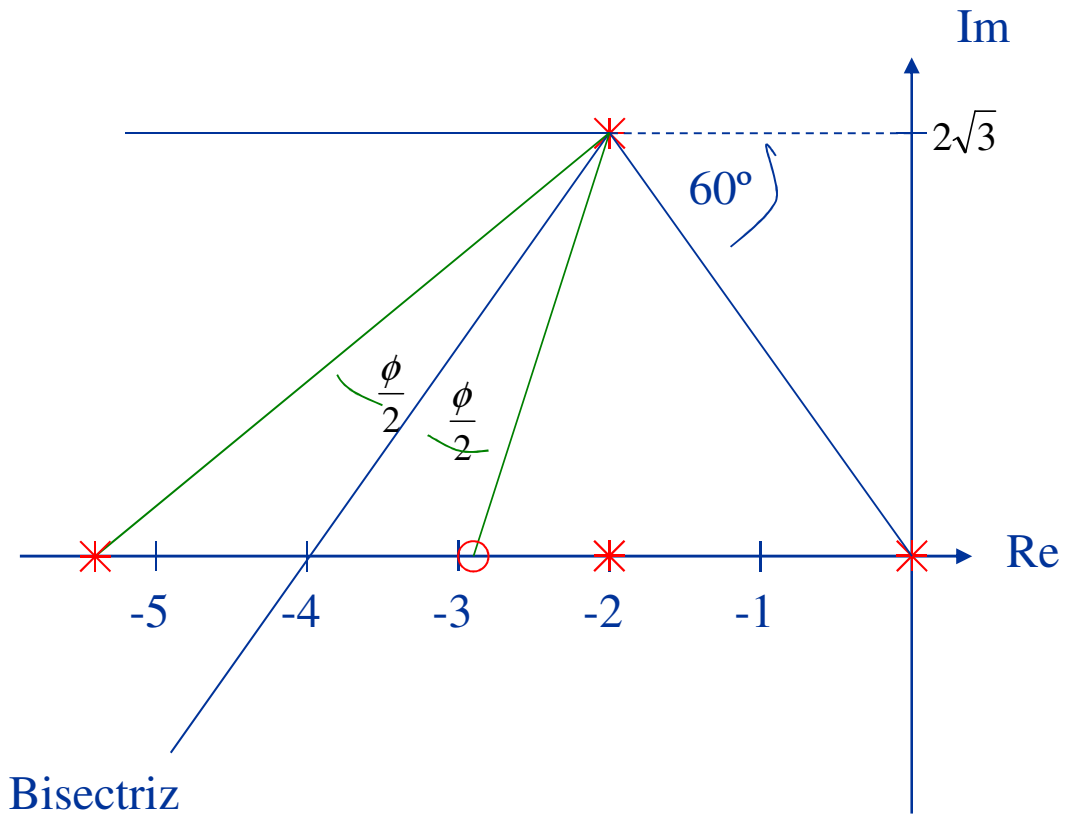

Como $\phi = 30º$, se colocará un ángulo de 15º a cada lado de la bisectriz, de modo de indicar la posición del polo y el cero del controlador de adelanto.

(existen también otras soluciones)

Diseño de Controladores de Adelanto utilizando LGR

Por lo tanto, del dibujo se aprecia que la posición de polo es s = -5.4 y la del cero es s = -2.9.

Luego, el controlador de adelanto se podrá escribir como:

$$G_C(s) = K\frac{s+\frac{1}{T}}{s+\frac{1}{\alpha T}} = K\frac{s+2.9}{s+5.4}$$

Donde T=0.345, α=0.185

Diseño de Controladores de Adelanto utilizando LGR

Finalmente, sólo falta calcular K del controlador de adelanto, para lo cual se usa la condición de magnitud del LGR.

$$\left| K\left(\frac{s+2.9}{s+5.4}\right)\left(\frac{4}{s(s+2)}\right)\right|_{s=-2+j2\sqrt{3}} = 1$$

$$\Rightarrow K = 4.68$$

$$\Rightarrow G_C(s) = 4.68\left(\frac{s+2.9}{s+5.4}\right)$$

Procedimiento de Diseño para Controladores de Atraso utilizando LGR.

1) Trace el LGR para el sistema no compensado G(s) con las especificaciones de respuesta transitoria, ubique los polos dominantes del LGR.

2) Compensador $G_c(s) = K_c\beta\dfrac{Ts+1}{\beta Ts+1}$

Calcule $G_c(s)G(s)$

Diseño de Controladores de Atraso utilizando LGR

3) Calcule la constante de velocidad estática especificada.

4) Determine la magnitud de aumento del coeficiente de error estático para satisfacer requerimientos.

5) Determine el polo y el cero del $G_c(s)$ que produce el aumento necesario del coeficiente de velocidad estática, sin alterar mucho el LGR.

Diseño de Controladores de Atraso utilizando LGR

6) Trace un nuevo LGR para el sistema compensado. Ubique los polos dominantes el lazo abierto.

7) Ajuste la ganancia Kc del compensador partiendo de la condición de magnitud tal que los polos dominantes del lazo cerrado queden en las ubicaciones deseadas.

Diseño de Controladores de Atraso utilizando LGR

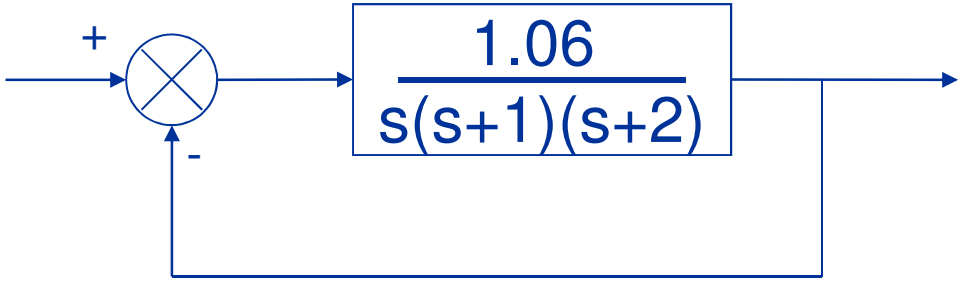

- Ejemplo:

Ecuación de lazo cerrado del sistema no controlado:

$$\frac{1.06}{s(s+1)(s+2)+1.06}$$

Polos dominantes: $s_{1,2} = -0.33 \pm j0.58$

Diseño de Controladores de Atraso utilizando LGR

Para este sistema, $\xi = 0.5$, $\omega_n = 0.67$.

Mientras que la constante de error estático $K_v = 0.53$.

Se desea incrementar K_v hasta casi 5 [s^{-1}] sin cambiar de forma notable la ubicación de los polos dominantes en el lazo cerrado.

Diseño de Controladores de Atraso utilizando LGR

El compensador de atraso se puede escribir como:

$$G_C(s) = K_C \frac{s + \frac{1}{T}}{s + \frac{1}{T\beta}}$$

Para aumentar K_v en un factor 10, se selecciona β=10, de modo que si elegimos el cero en s = -0.05, entonces el polo quedará ubicado en s = -0.005.

El ángulo que aporta este controlador cerca de un polo dominante es pequeño, alrededor de 4º.

Diseño de Controladores de Atraso utilizando LGR

Por lo tanto, la función de transferencia del sistema compensado tendrá la forma de:

$$G_C(s)G(s) = K_C \frac{s+0.05}{s+0.005} \frac{1.06}{s(s+1)(s+2)}$$

Si $K = 1.06K_C$

$$G_C(s)G(s) = K \frac{s+0.05}{s(s+1)(s+2)(s+0.005)}$$

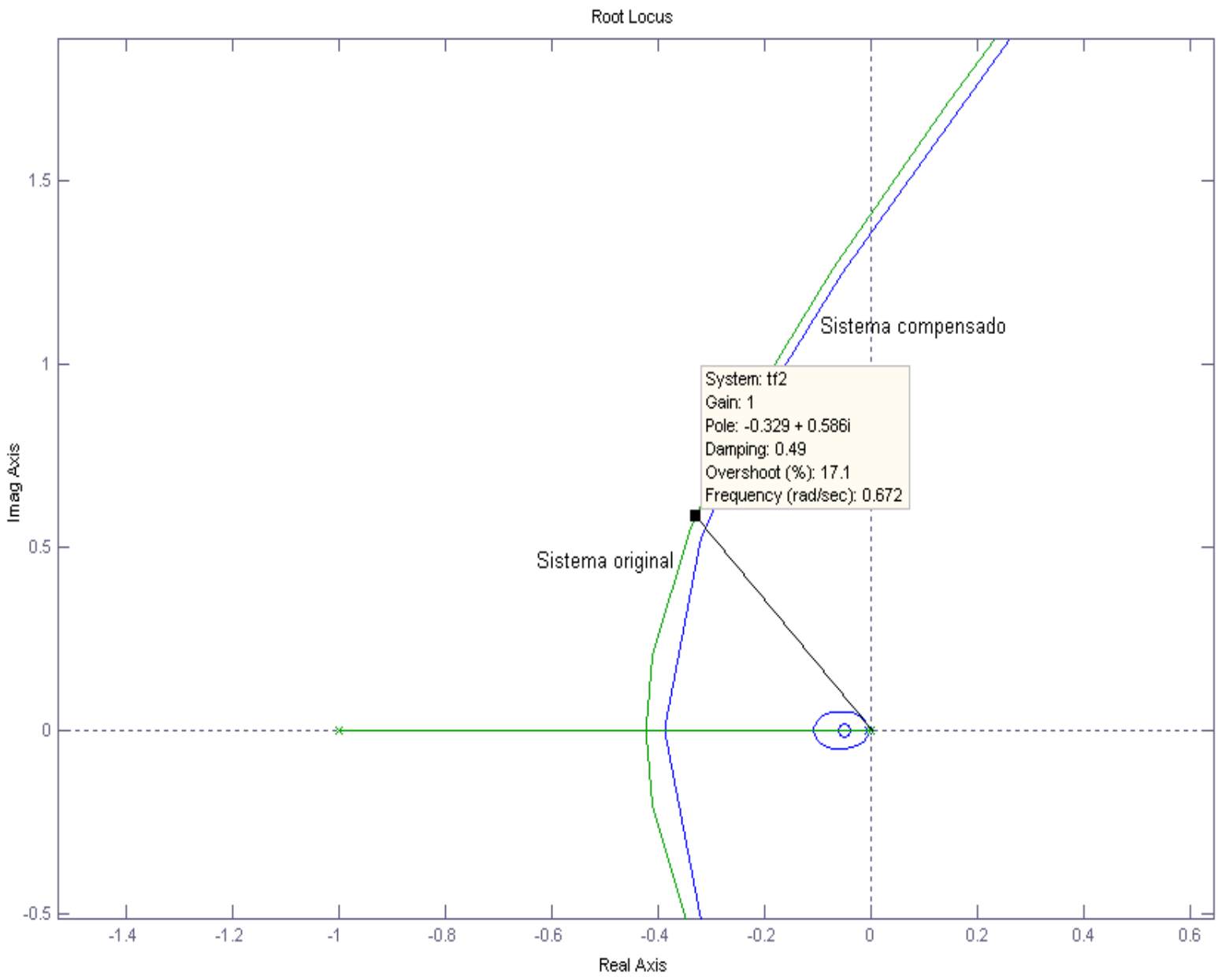
Root Locus
Sistema compensado
System: tf2
Gain: 1
Pole: -0.329 + 0.586i
Damping: 0.49
Overshoot (%): 17.1
Frequency (rad/sec): 0.672
Sistema original
Imag Axis
Real Axis
1.5
1
0.5
0
-0.5
-1.4
-1.2
-1
-0.8
-0.6
-0.4
-0.2
0
0.2
0.4
0.6

Diseño de Controladores de Atraso utilizando LGR

Para esta configuración, los polos dominantes son:

$$s_{1,2} = -0.31 \pm j0.55$$

Finalmente, aplicando la condición de magnitud se obtiene el valor de K_C.

$$\left| K_C \frac{1.06(s+0.05)}{s(s+0.005)(s+1)(s+2)} \right|_{s=-0.31+0.55j} = 1$$

$\Rightarrow K_C = 0.9656$

Diseño de Controladores Discretos utilizando LGR

- Ejemplo

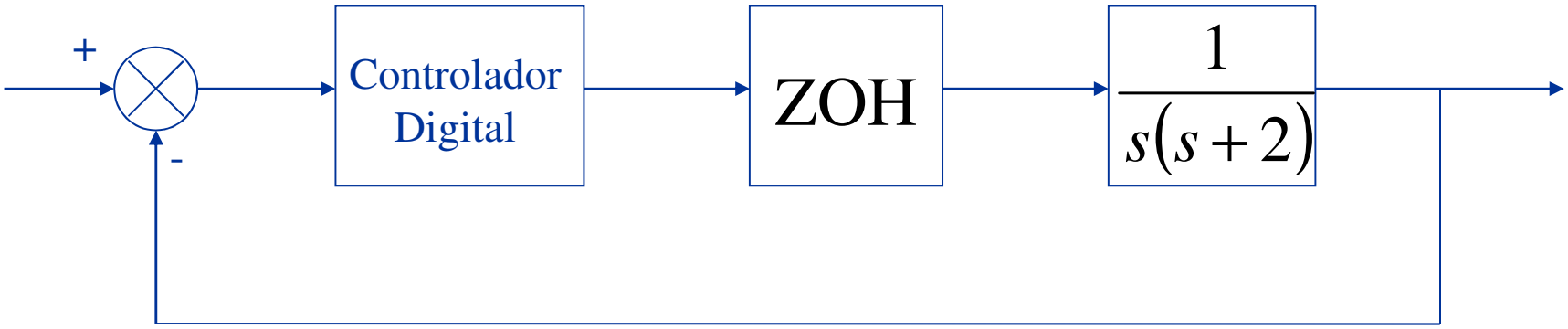

- Diseñar un controlador digital que posea un ξ=0.5, t_s = 2 [s] y T = 0.2 [s].

Diseño de Controladores Discretos utilizando LGR

Tiempo de asentamiento $t_s = \dfrac{4}{\xi\omega_n} = 2 \quad \Rightarrow \omega_n = 4$

$$|z| = e^{-T\xi\omega_n} = e^{-0.4} = 0.6703$$

$$\angle z = T\omega_n\sqrt{1-\xi^2} = 0.2\cdot 4\sqrt{1-0.25} = 0.6927\,[rad]$$

Polos dominantes: $z = 0.5158 + j0.4281$

Diseño de Controladores Discretos utilizando LGR

Discretizando la planta por medio de un retenedor de orden cero.

$$G(z) = ZOH \cdot P(s) = Z\left(\frac{1-e^{-0.2s}}{s}\left(\frac{1}{s(s+2)}\right)\right)$$

$$\Rightarrow G(z) = \underbrace{\frac{0.01758(z+0.876)}{(z-1)(z-0.6703)}}_{Planta} \underbrace{K\frac{z+\alpha}{z+\beta}}_{Controlador}$$

Diseño de Controladores Discretos utilizando LGR

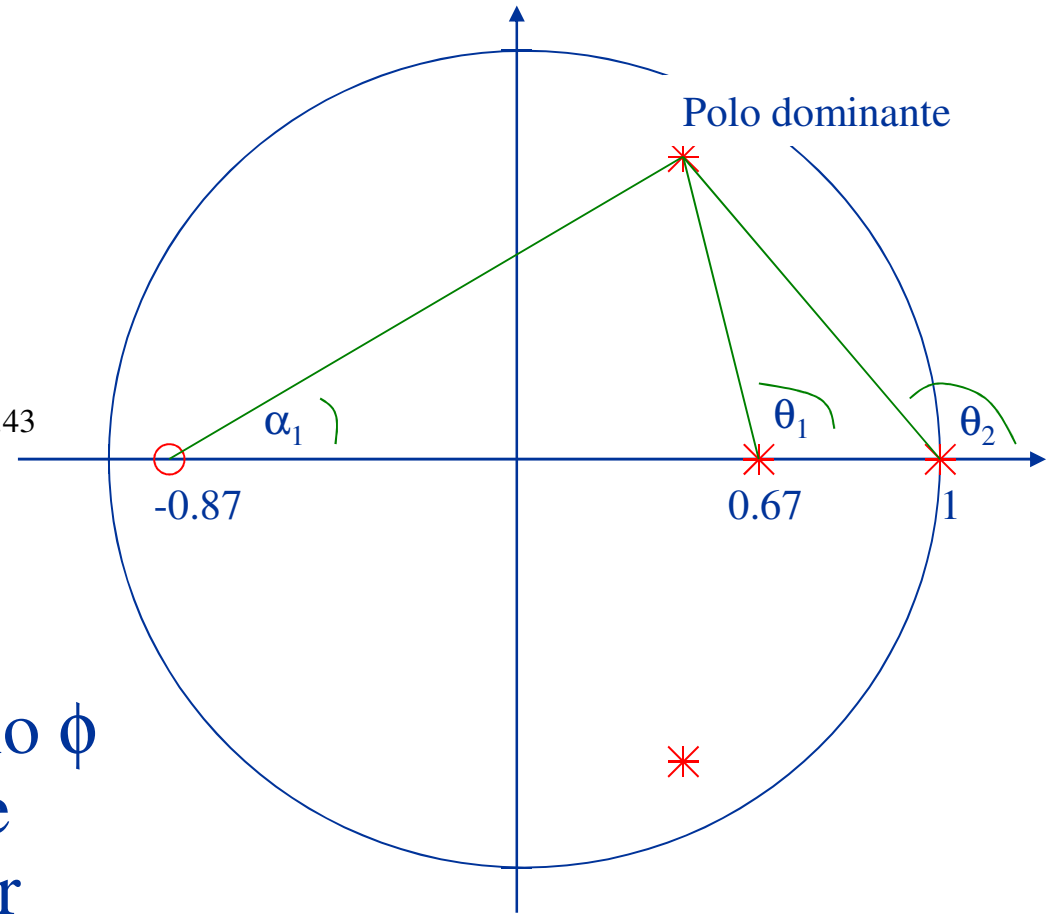

Analizando ahora el ángulo de desfase ϕ.

$$\Rightarrow \angle G(z)$$

$$= \angle \left. \frac{0.01758(z+0.876)}{(z-1)(z-0.6703)} \right|_{z=0.51+j0.43}$$

$$= \alpha_1 - \theta_1 - \theta_2$$

$$= 17.10 - 109.84 - 138.52$$

$$= -231.26$$

Por lo tanto, el ángulo ϕ que el controlador de adelanto debe aportar será 51.26º

Diseño de Controladores Discretos utilizando LGR

Por lo tanto, el compensador debe contribuir con 51.26º.

Para simplificar el diseño se propone cancelar uno de los polos de la planta con el cero del controlador.

De este modo, se escoge α del controlador igual a -0.6703, así se simplifica el cálculo del controlador,

Diseño de Controladores Discretos utilizando LGR

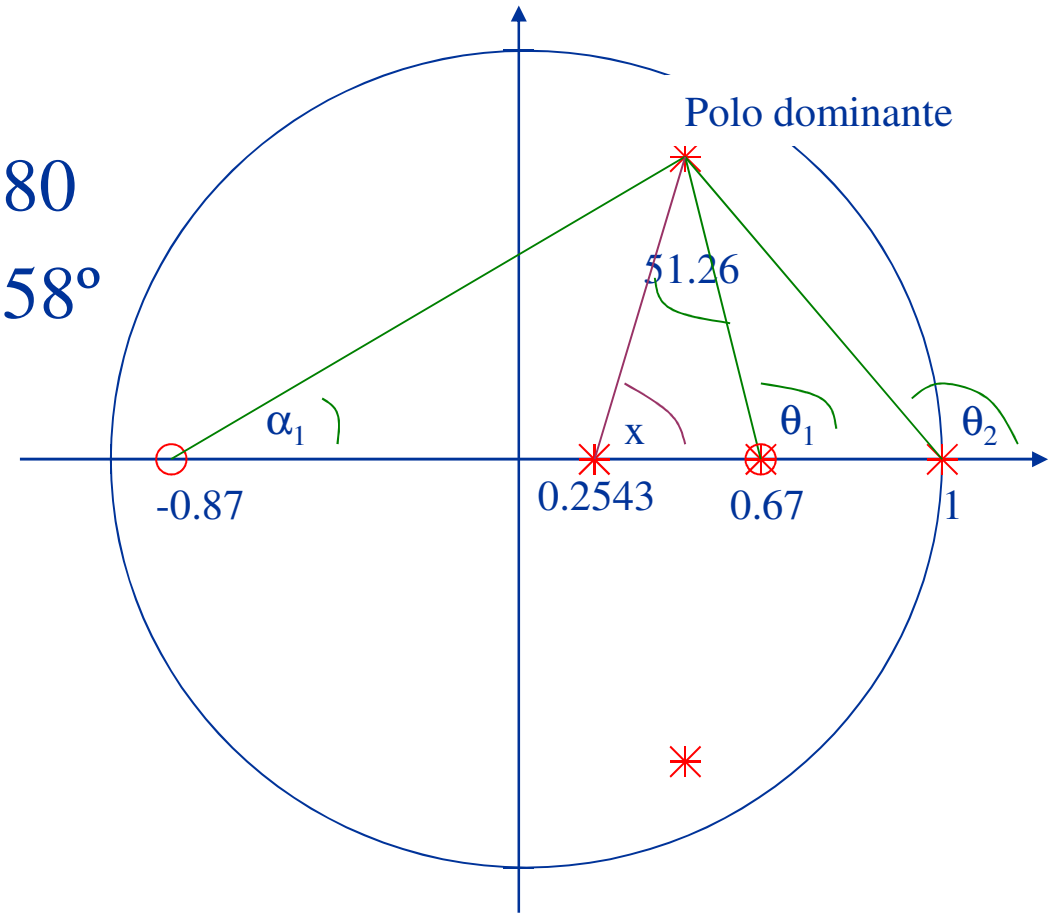

$$\alpha_1 - x - \theta_2 = 180$$

17.1º– x -138.52 = 180

x = -301.4200 = 58.58º

El polo asociado a este ángulo estará ubicado en 0.2543.

Diseño de Controladores Discretos utilizando LGR

El controlador discreto será:

$$G_d(z) = K\,\frac{z-0.6703}{z-0.2543}$$

Aplicando ahora la condición de magnitud del LGR para obtener K.

$$\left|G_d(z)G(z)\right| = \left|K\,\frac{z-0.6703}{z-0.2543}\;\frac{0.01758(z+0.876)}{(z-0.6743)(z-1)}\right|_{z=0.5158\pm j0.4281} = 1$$

$$\Rightarrow K = 12.67$$